NOME: _____ DATA: _____

Minha planta

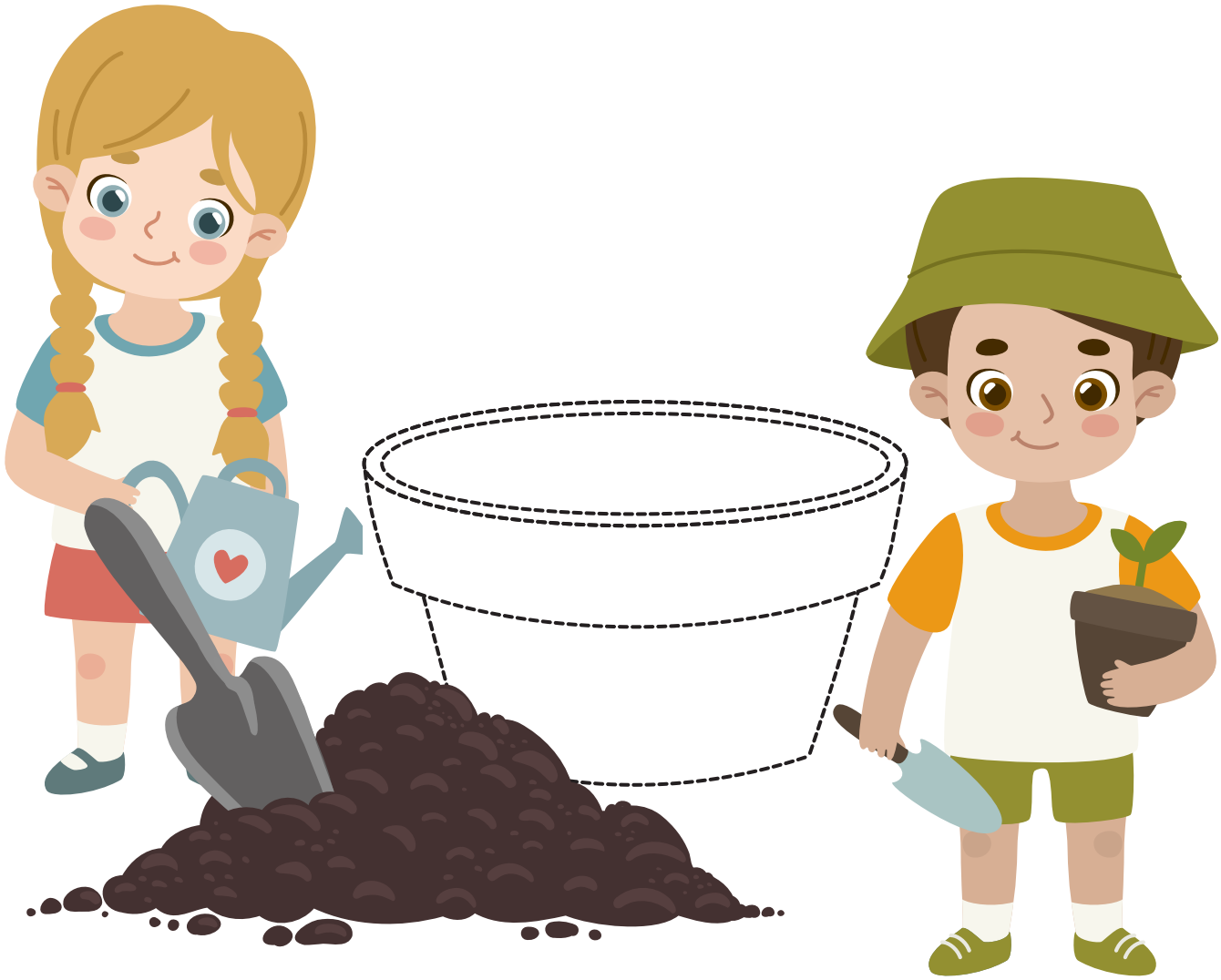

Desenhe uma planta no vaso, certifique-se de que sua planta tenha flor, caule e folhas

NOME: _____ DATA: _____

CICLO DE VIDA DA PLANTA

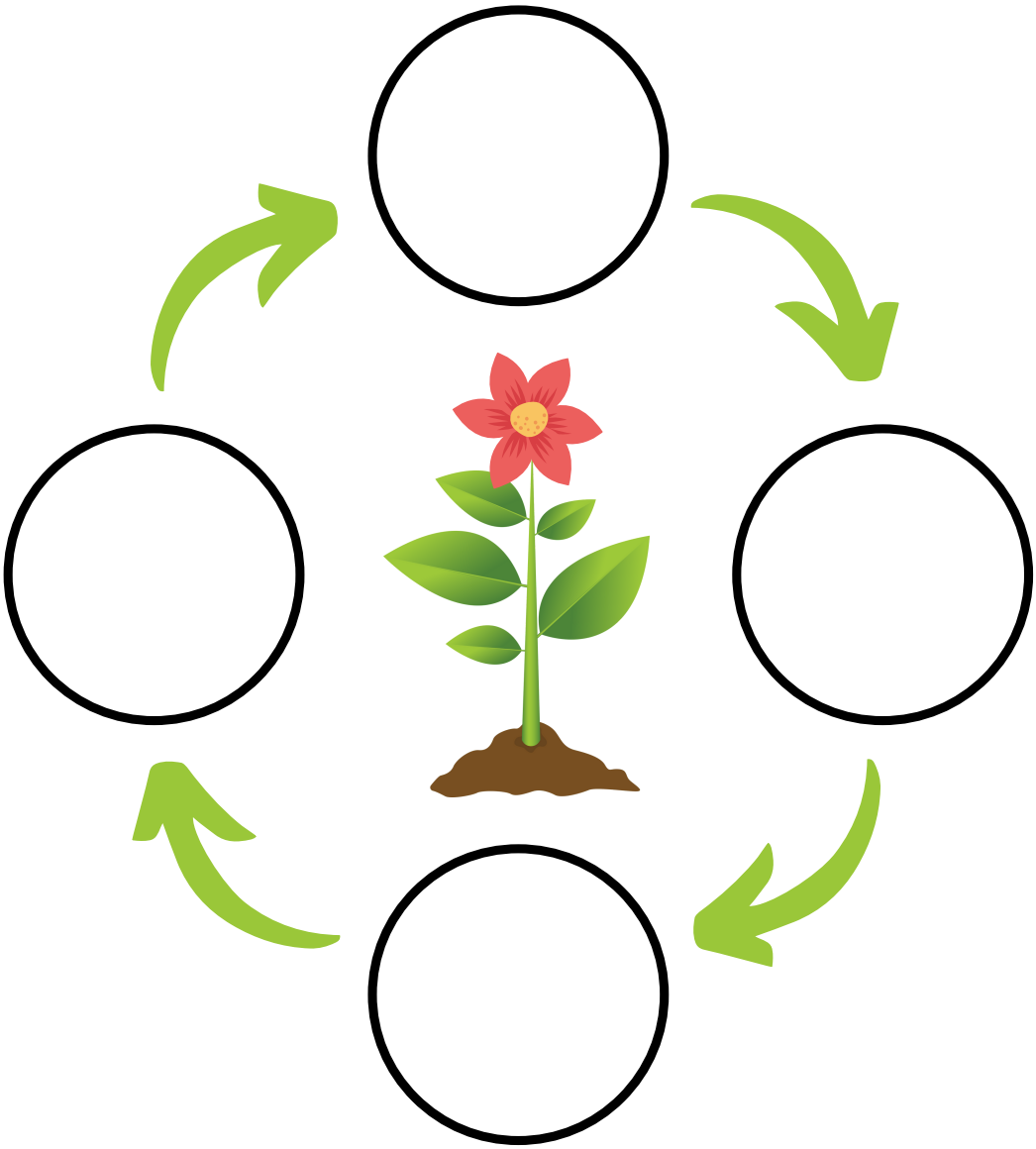

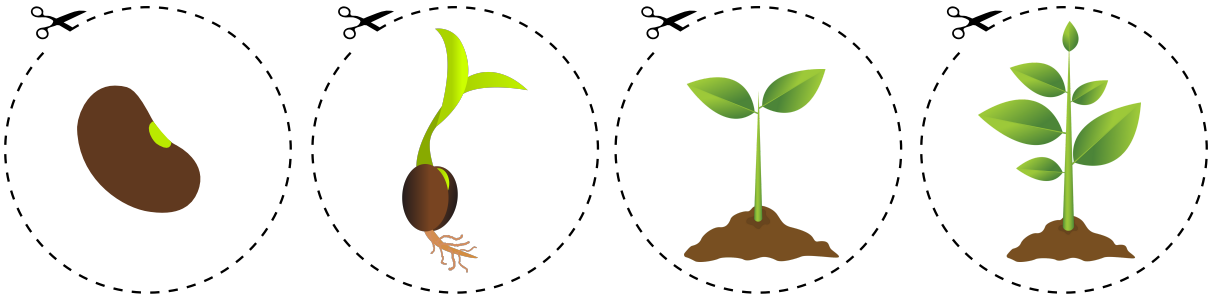

Recorte e cole as etapas do ciclo de vida de uma planta!

NOME: _____ DATA: _____

O que as plantas precisam para crescer?

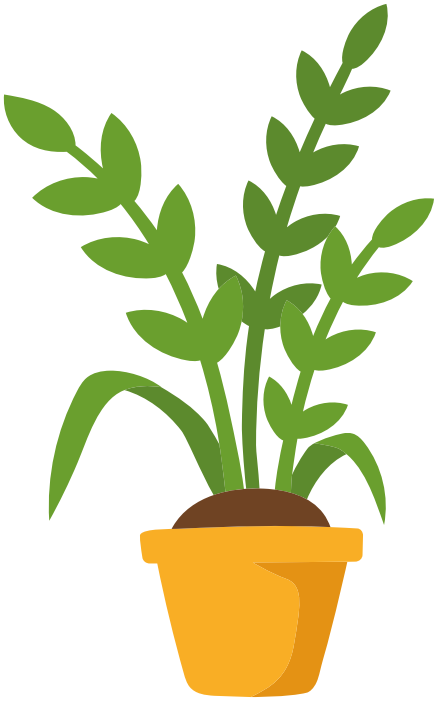

Recorte e cole suas respostas nos quadros abaixo:

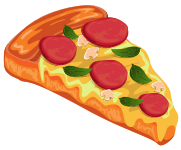 pizza	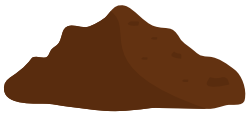 solo	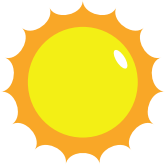 sol
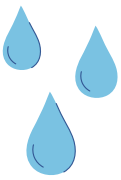 água	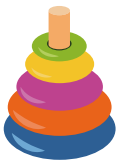 brinquedo	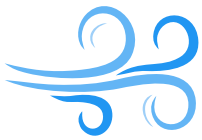 ar

NOME: _____ DATA: _____

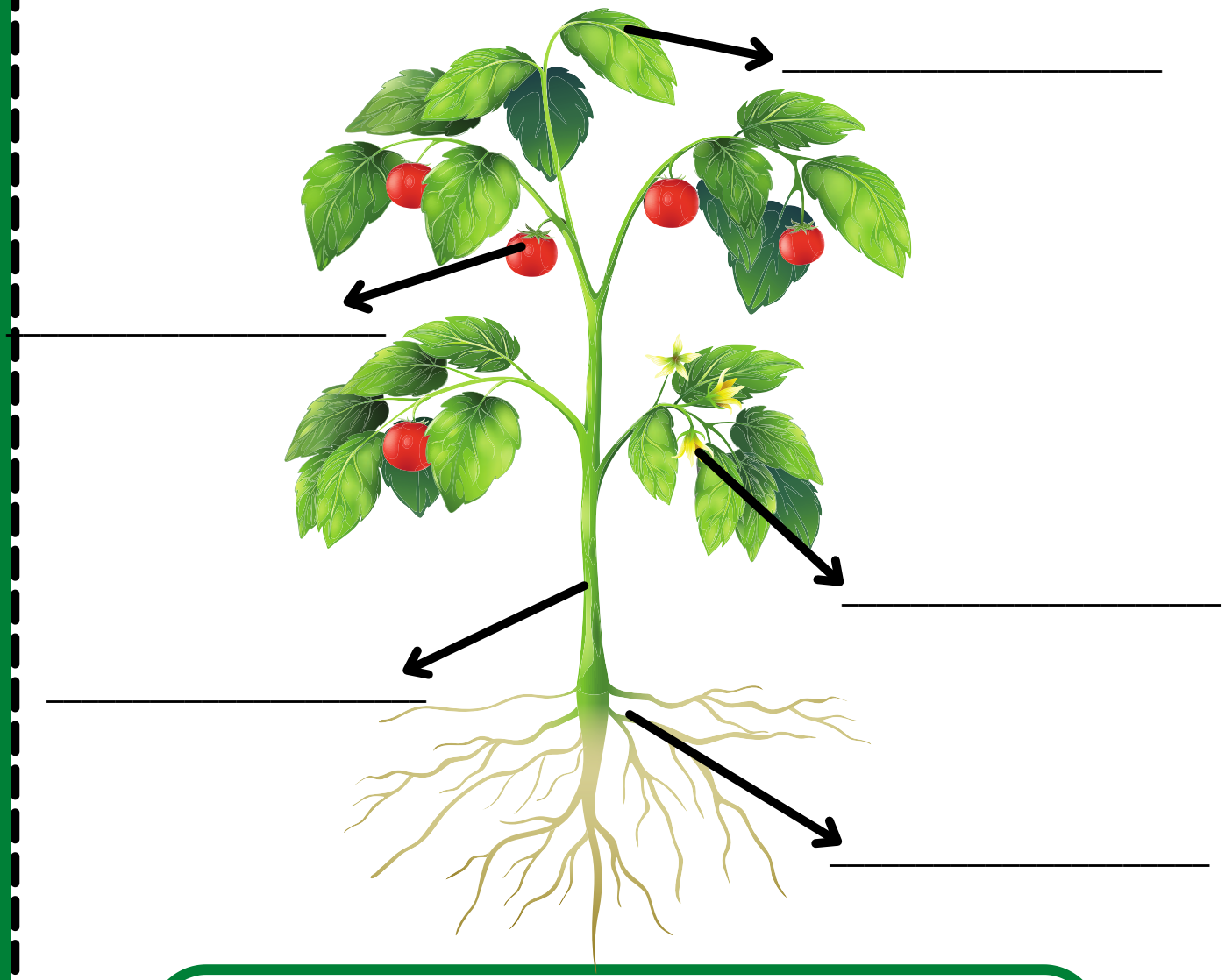

Escreva os nomes das partes da planta.

raízes

flor

fruta

tronco

folha

NOME: _____ DATA: _____

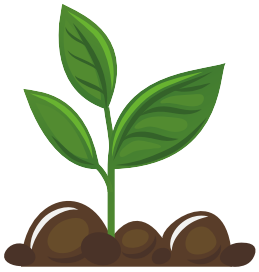

PARTES DE UMA PLANTA

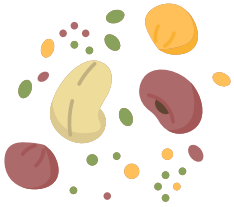

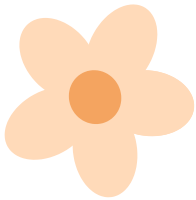

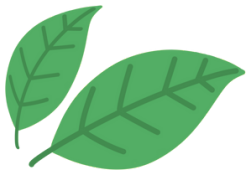

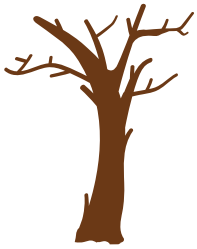

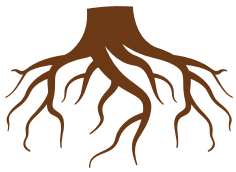

Relacione corretamente:

Flor •

Sementes •

Raizes •

Folhas •

Tronco •

NOME: _____ DATA: _____

Partes de uma Planta

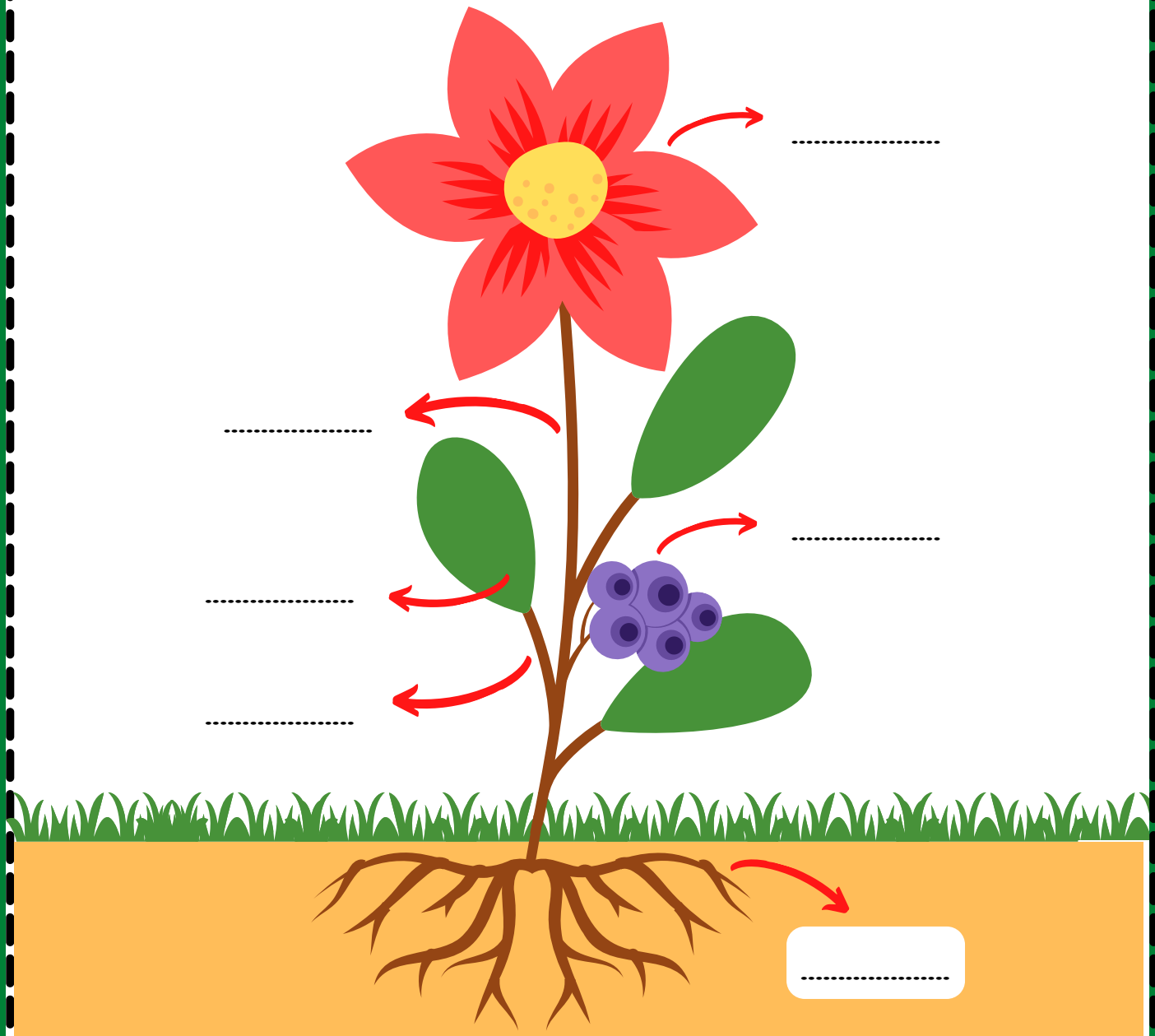

Ciclo de vida de uma

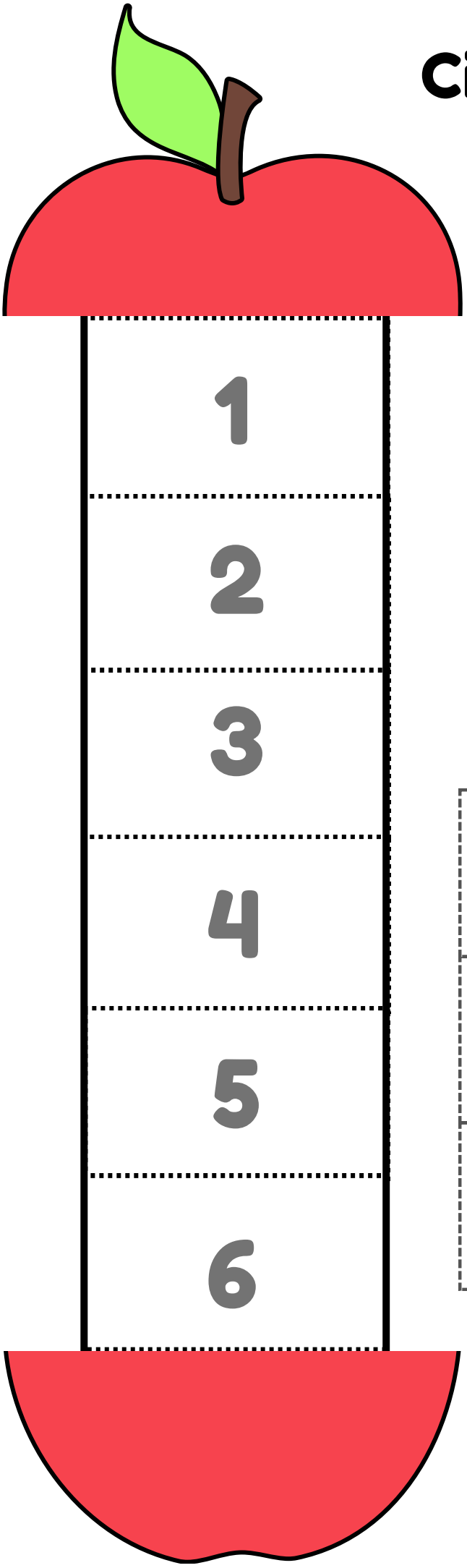

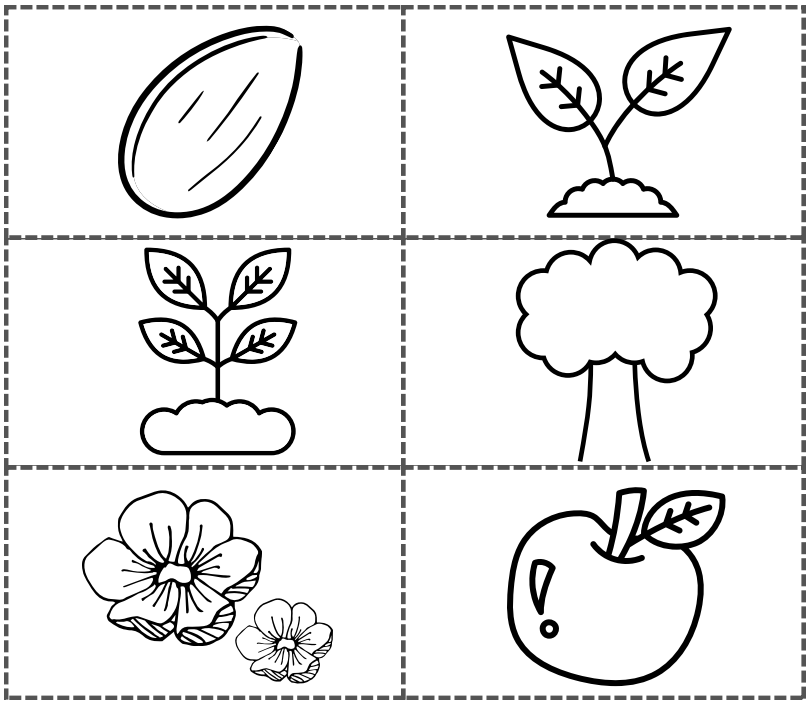

FRUTA: MAÇÃ

Instruções:

Pinte as fases do ciclo de vida da maçã.

Recorte e cole as imagens em ordem nos quadros.

Recorte e dobre as linhas horizontais pontilhadas em pregas.

CANTINHO ENSINAR VIVIAN ROSA
CANTINHO ENSINAR
Atividades Escolares